SACHSEN-ANHALT
Kultusministerium

Pflichtteil 1 – Arbeitsblatt

Arbeitszeit: 15 Minuten
Ohne Verwendung von Taschenrechner und Tafelwerk

[insgesamt erreichbare BE: 6]

Name, Vorname: _____ Klasse:_____

1. Berechnen Sie. a) $6^2 - 8 \cdot 2 =$ …….

   b) $-7{,}8 + 7{,}8 =$ ……..…….

2. Ergänzen Sie.

   15 km sind 25 % von …… km

3. Stellen Sie die Gleichung $F = m \cdot a$ nach **a** um.

4. Berechnen Sie den Durchschnitt von folgenden Zensuren: 2; 5; 4; 4; 3.

5. Vergleichen Sie und setzen Sie das richtige Zeichen (< ; = ; >).

$1\frac{3}{4}$ h …… 3600 s

6. Lösen Sie die Klammern auf.

4 – (3x – 5y) = ……

7.

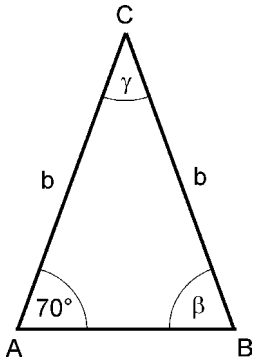

Berechnen Sie die Größe des Winkels γ im abgebildeten gleichschenkligen Dreieck ABC.

γ = ……

8.

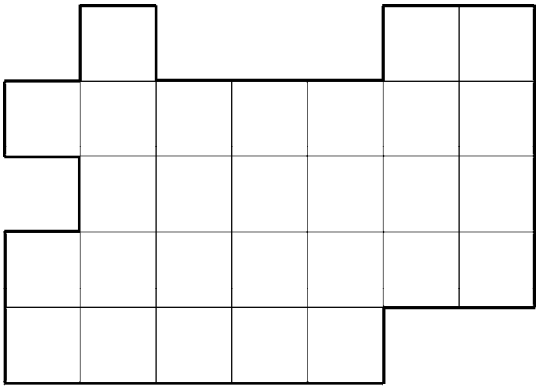

Ermitteln Sie den Umfang und den Flächeninhalt der dargestellten Figur.
(1 Kästchenlänge = 1 cm)

u = …… cm

A = …… cm²

9.

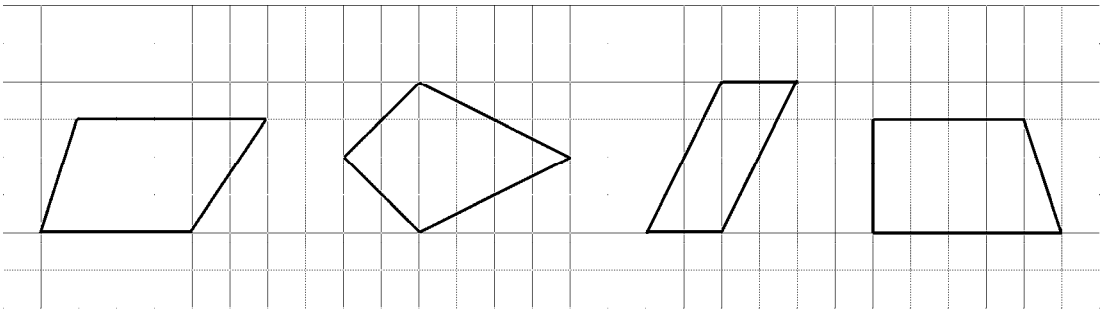

Kreuzen Sie an, welches Viereck ein Parallelogramm ist.

❑ ❑ ❑ ❑

10.

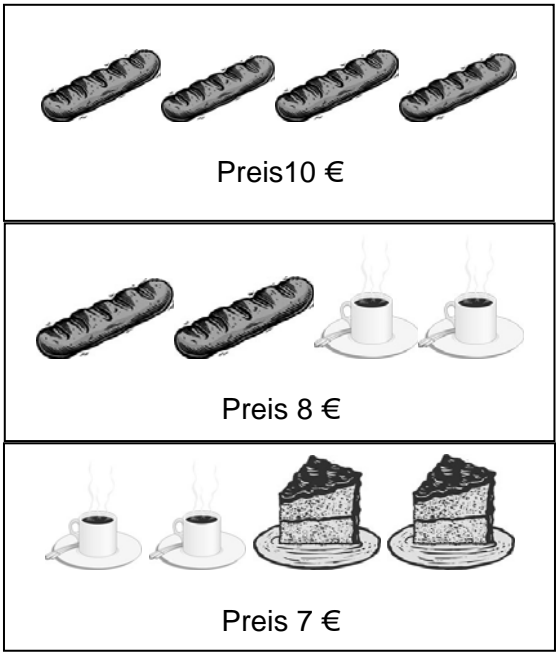

Wie viel kostet ein Stück Torte?

……..

……..

……..

……..

……..